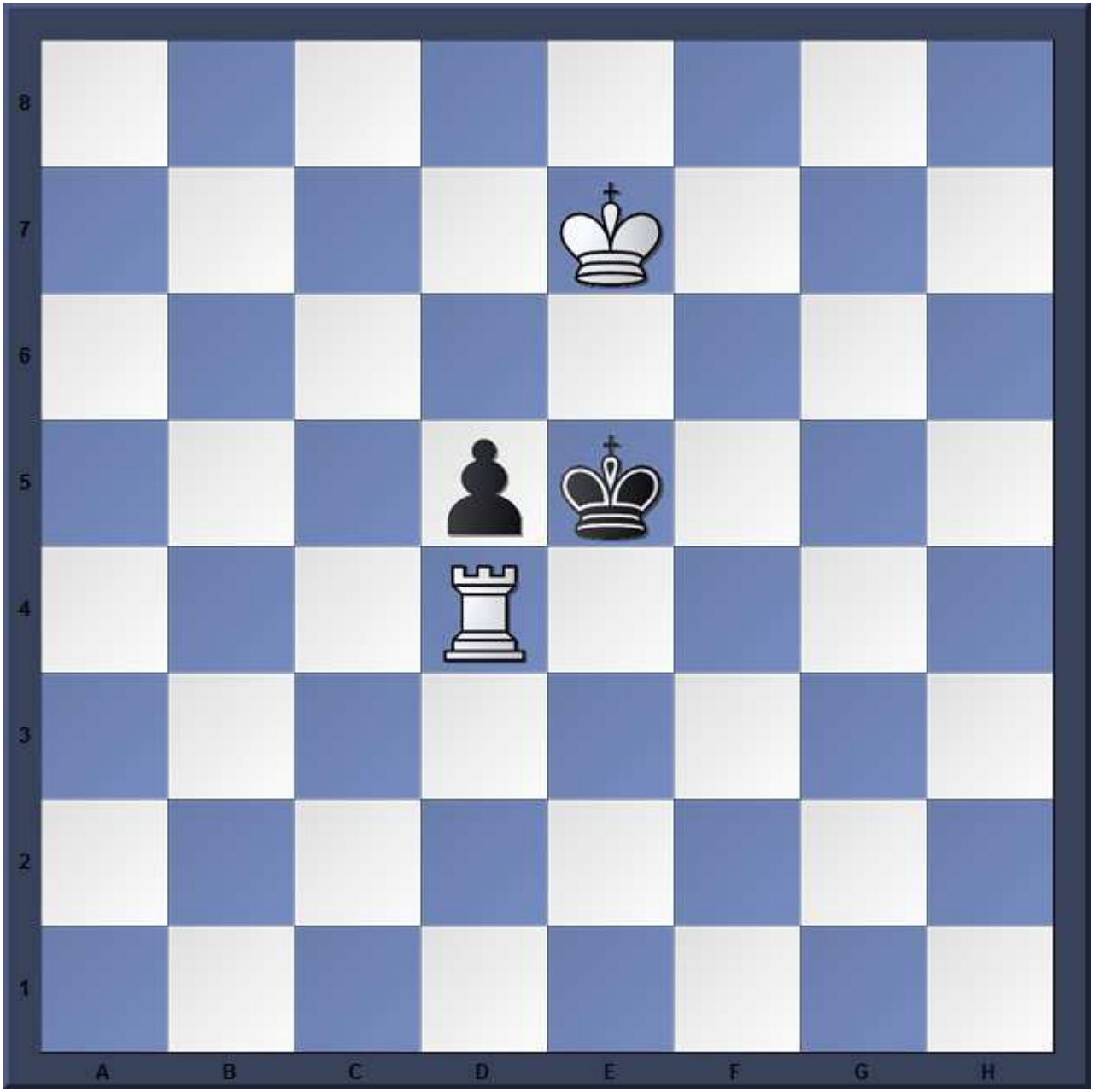

61-1

Welche Aussage ist korrekt?

a) Weiß gewinnt ohne Probleme

b) Weiß besitzt genau einen Gewinnweg

c) bei korrektem Spiel erreicht Schwarz ein Remis

61-2

Wie lautet die präziseste Fortsetzung?

a) Th4

b) Td1

c) Td2

d) Ta4

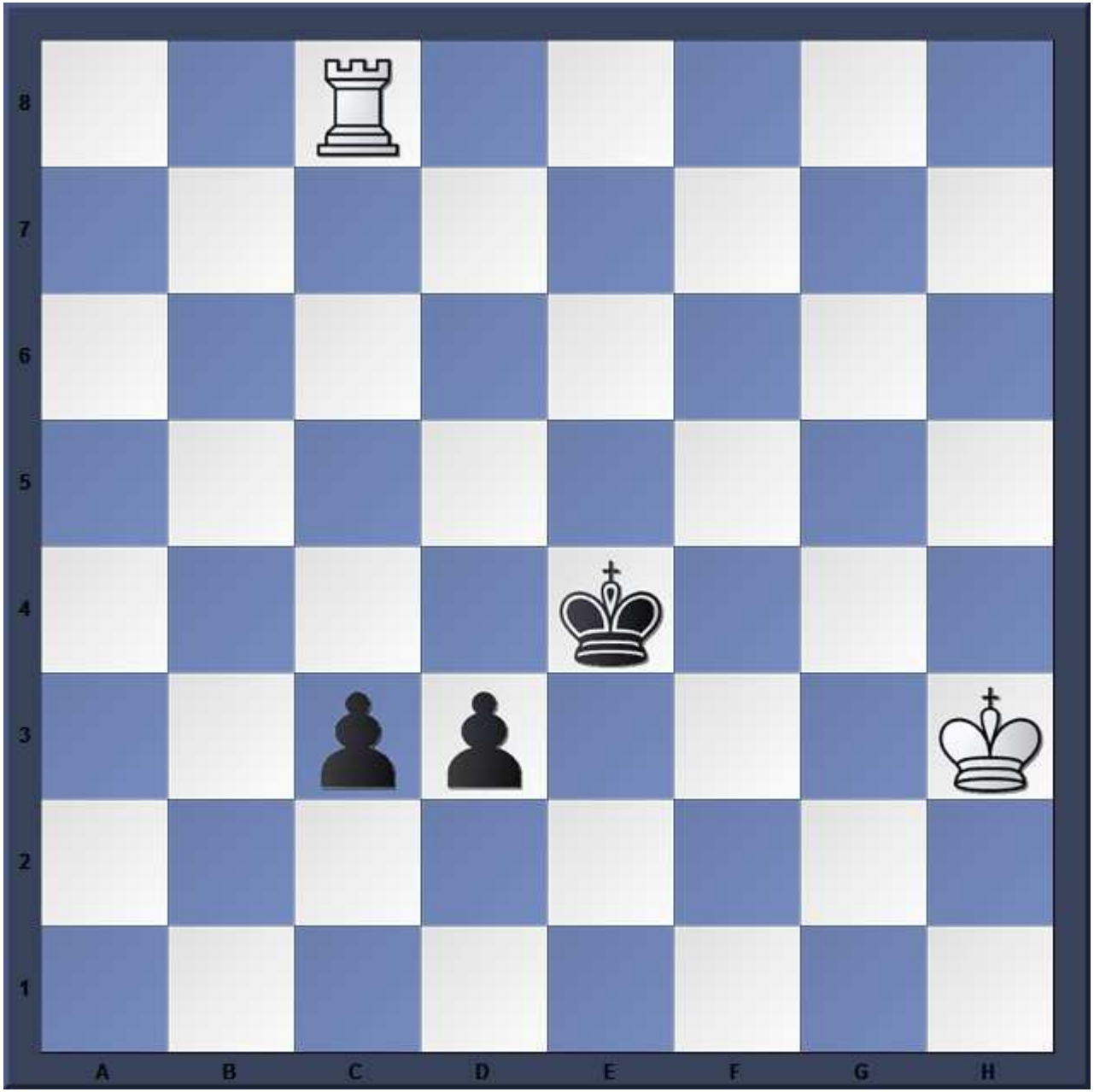

62-1

Welches Resultat erwartest du?

a) Schwarz gewinnt

b) Remis

c) Weiß gewinnt

62-2

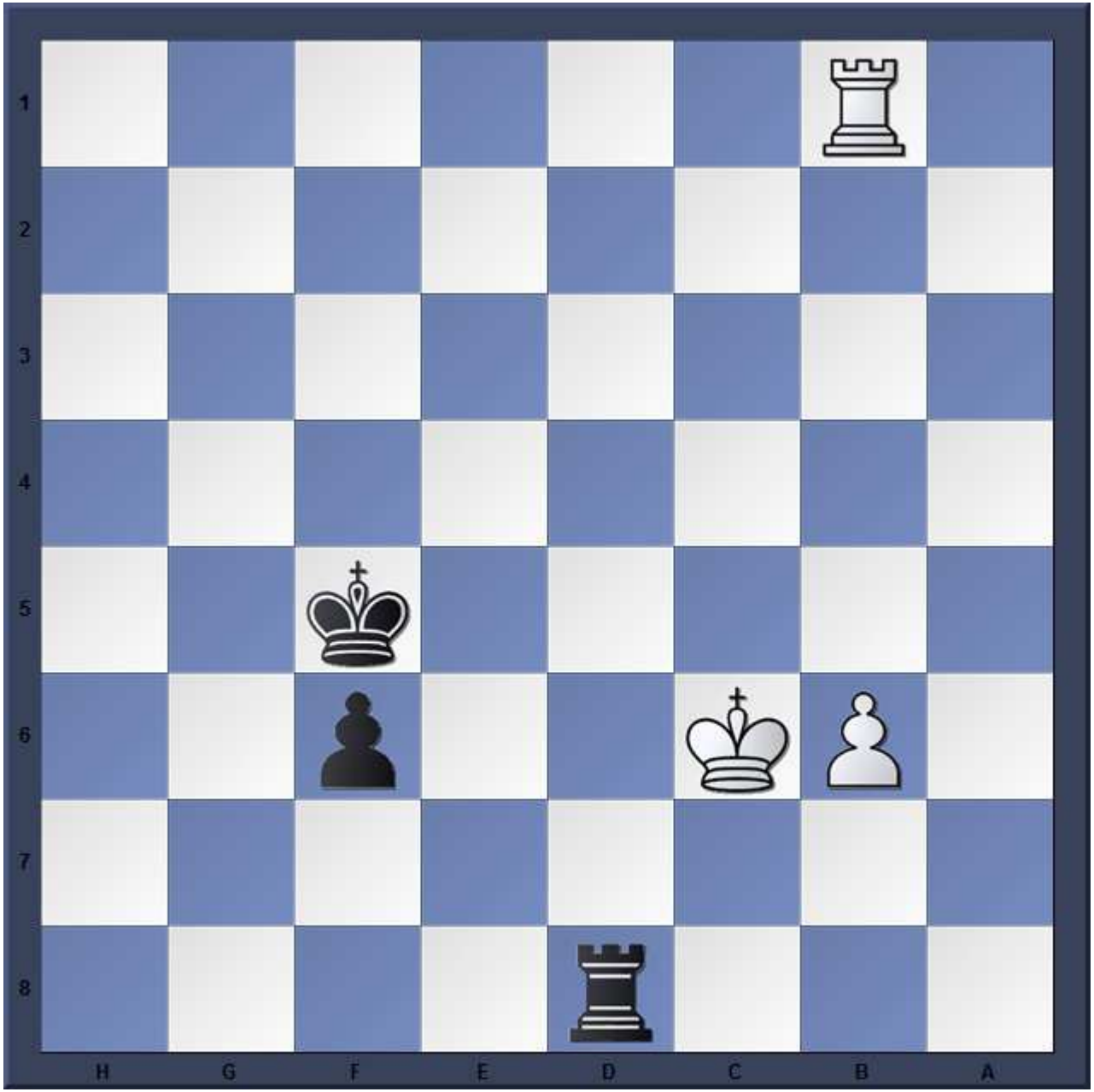

Wie sollte Weiß fortsetzen?

a) Tc4+

b) Txc3

c) Kg2

d) Te8+

63-1

Welcher der folgenden (kurzfristigen) Pläne ist korrekt?

a) Der weiße König sollte versuchen, den gegnerischen Bauern aufzuhalten.

b) Der schwarze König sollte versuchen, den gegnerischen Bauern aufzuhalten.

c) Der schwarze König sollte versuchen, seinen Bauern zu unterstützen.

63-2

Wie sollte Schwarz fortsetzen?

a) Ke5

b) Ke4

c) Kg4

d) Ke6

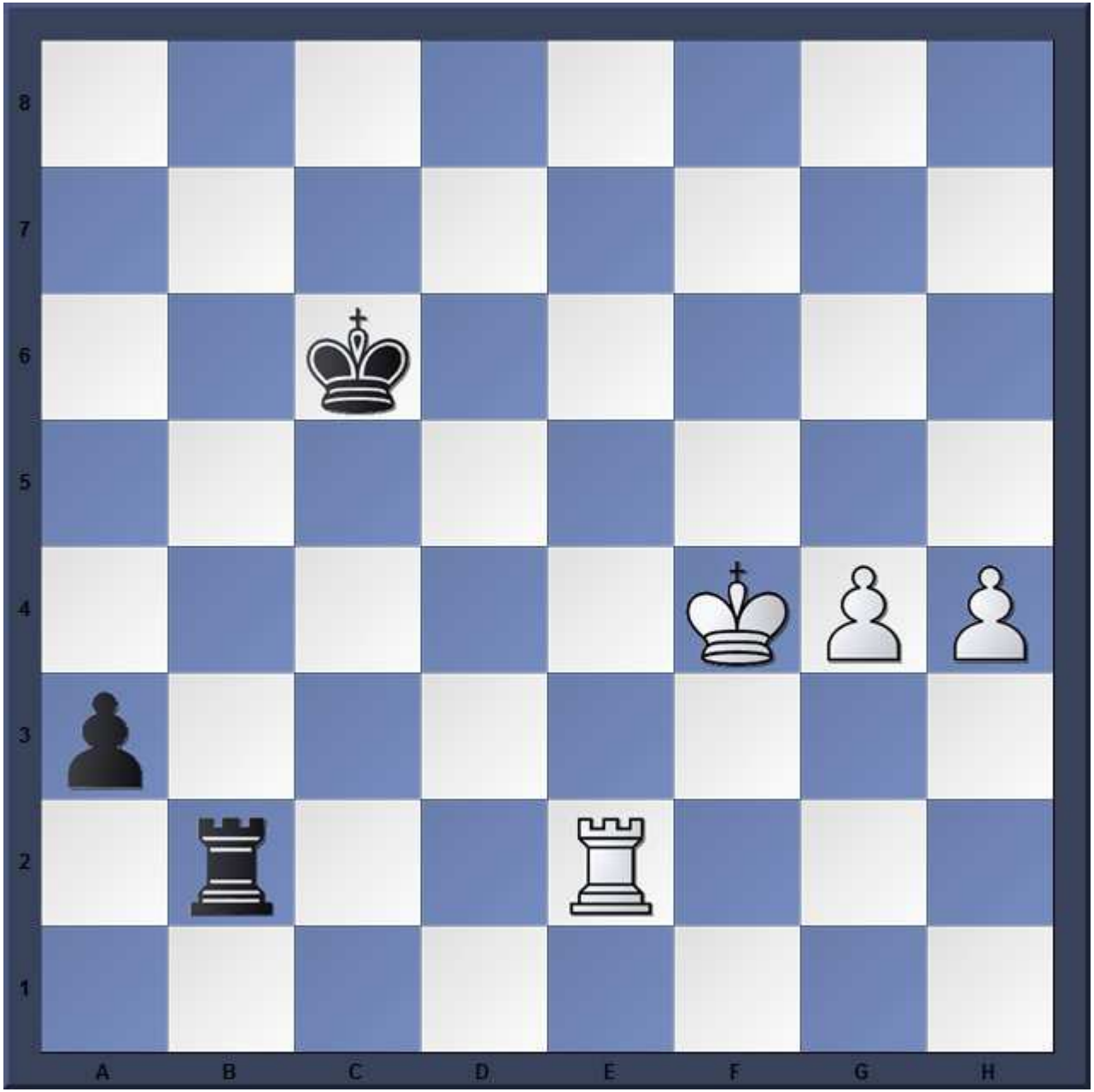

64-1

Wie sieht der Plan für Schwarz aus?

a) Der schwarze König sollte seinen Bauern unterstützen.

b) Der schwarze Turm sollte hinter die weißen Freibauern gelangen.

c) Der schwarze Turm sollte hinter den eigenen Freibauern gelangen.

64-2

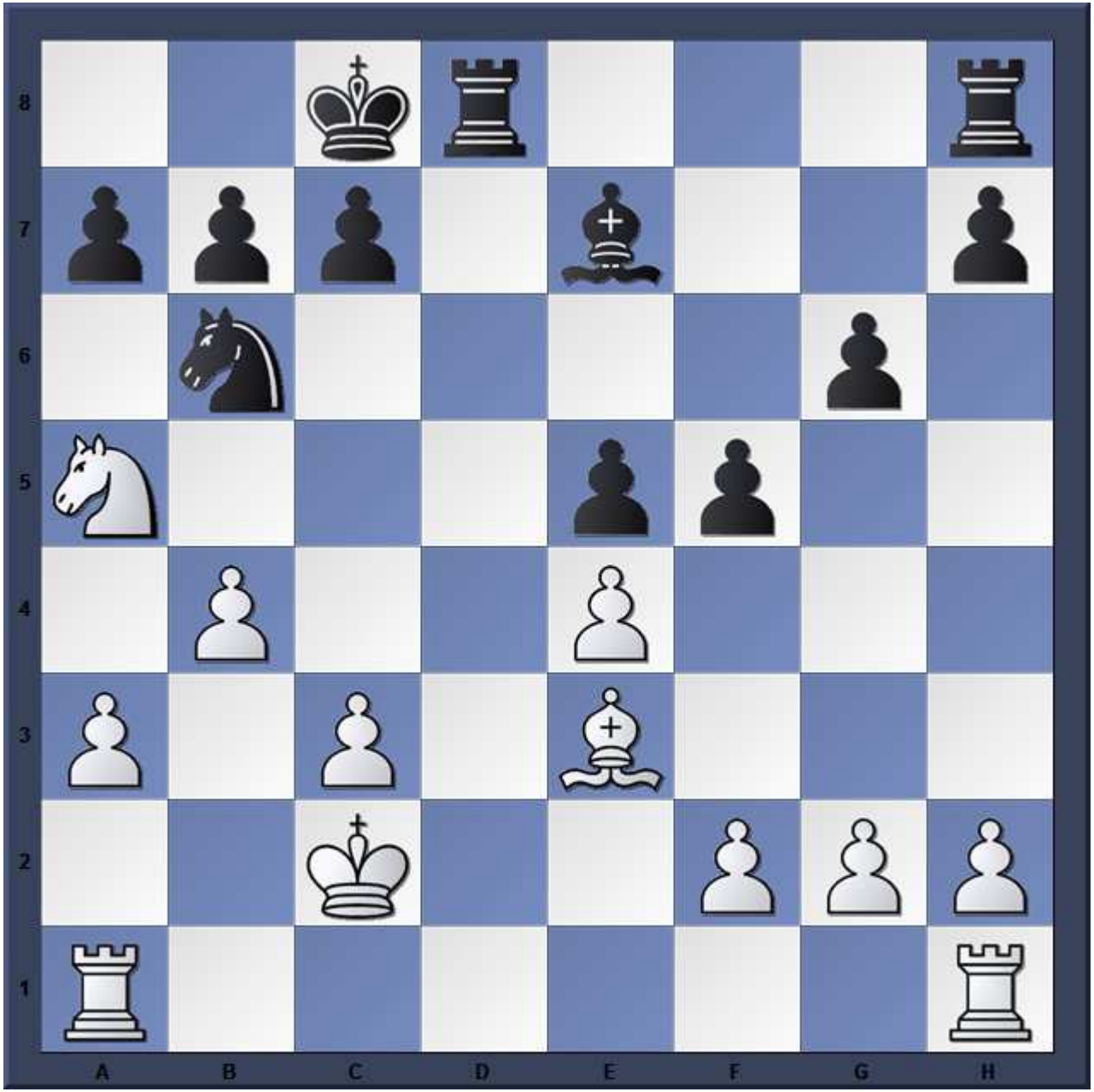

Wie sollte Weiß am Zug fortsetzen?

a) Te6+

b) Te3

c) Te1

d) Txb2

65-1

Wie bewertest du die Stellung?

a) Weiß steht deutlich besser

b) Weiß hat leichten Vorteil

c) etwa ausgeglichen

d) Schwarz hat leichten Vorteil

65-2

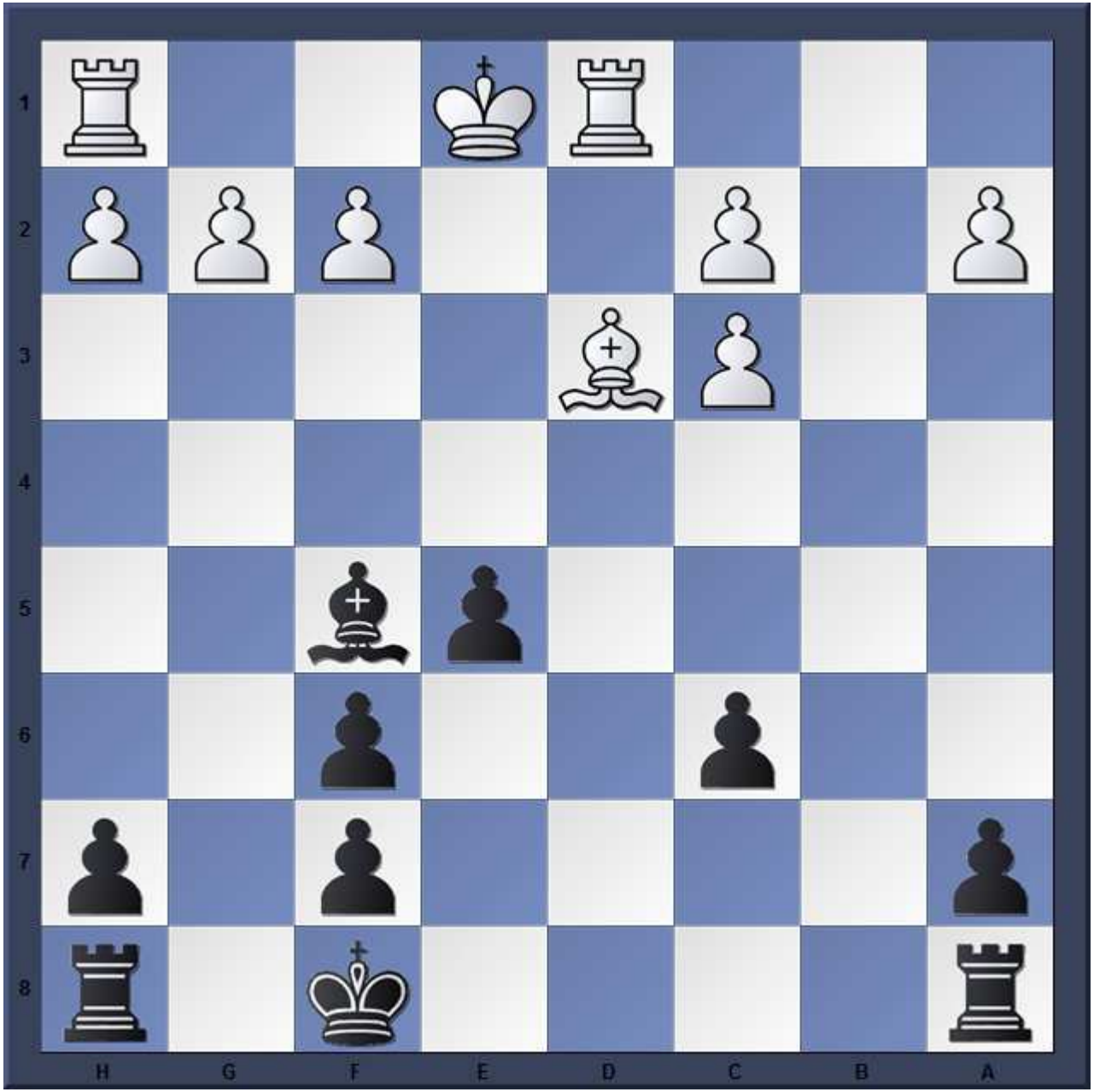

Wie sollte Weiß fortsetzen?

a) Tad1

b) exf5

c) f3

d) Lxb6

66-1

Wie bewertest du die Stellung?

a) Weiß steht deutlich besser

b) Weiß hat leichten Vorteil

c) etwa ausgeglichen

d) Schwarz hat leichten Vorteil

66-2

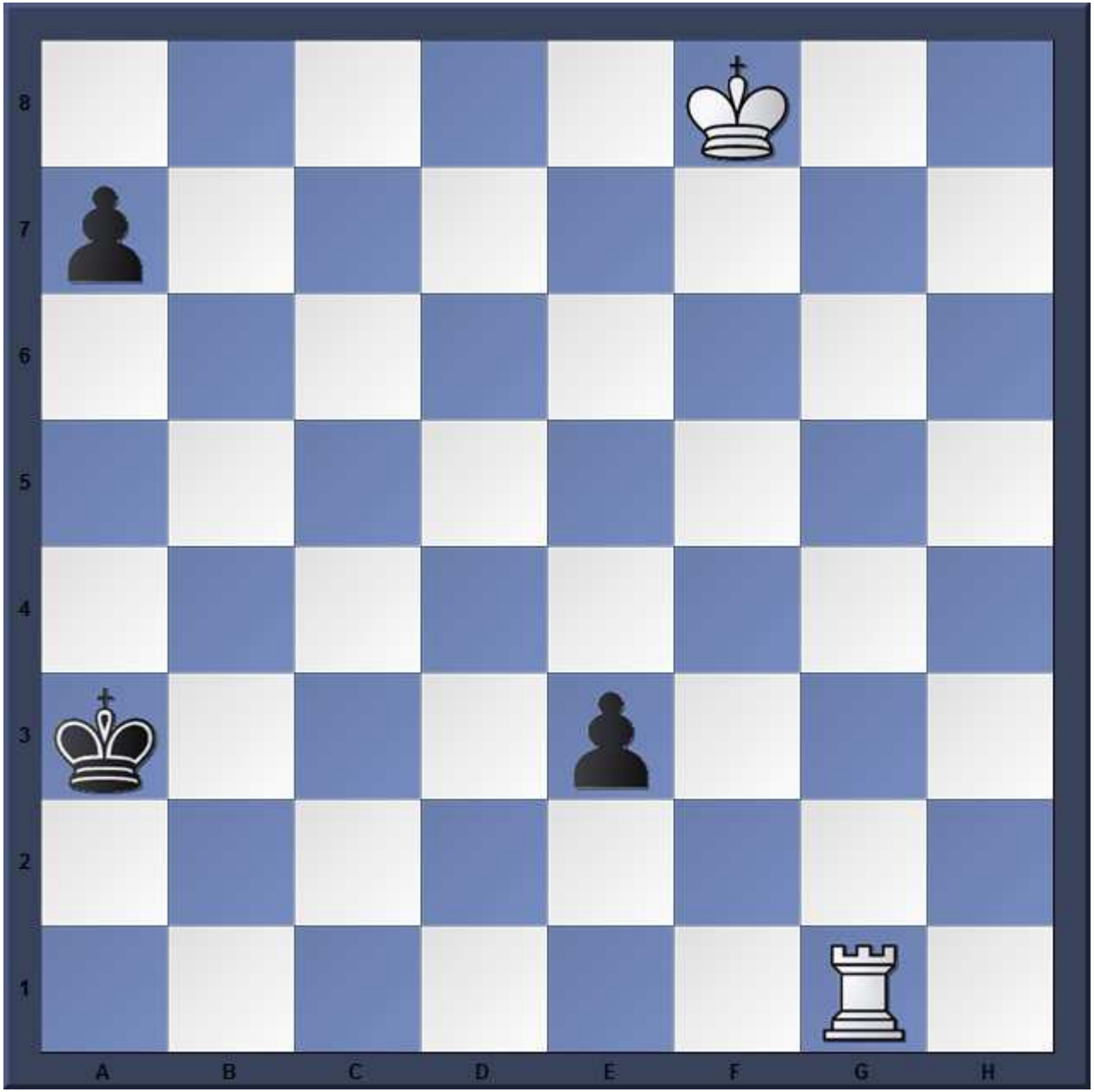

Wie sollte Schwarz fortsetzen?

a) e4

b) Lg6

c) Le6

d) Lxd3

67-1

Welches Resultat erwartest du?

a) Weiß gewinnt

b) Remis

c) Schwarz gewinnt

67-2

Wie sollte Weiß fortsetzen?

a) Ke7

b) Tb1

c) Te1

d) Tg2

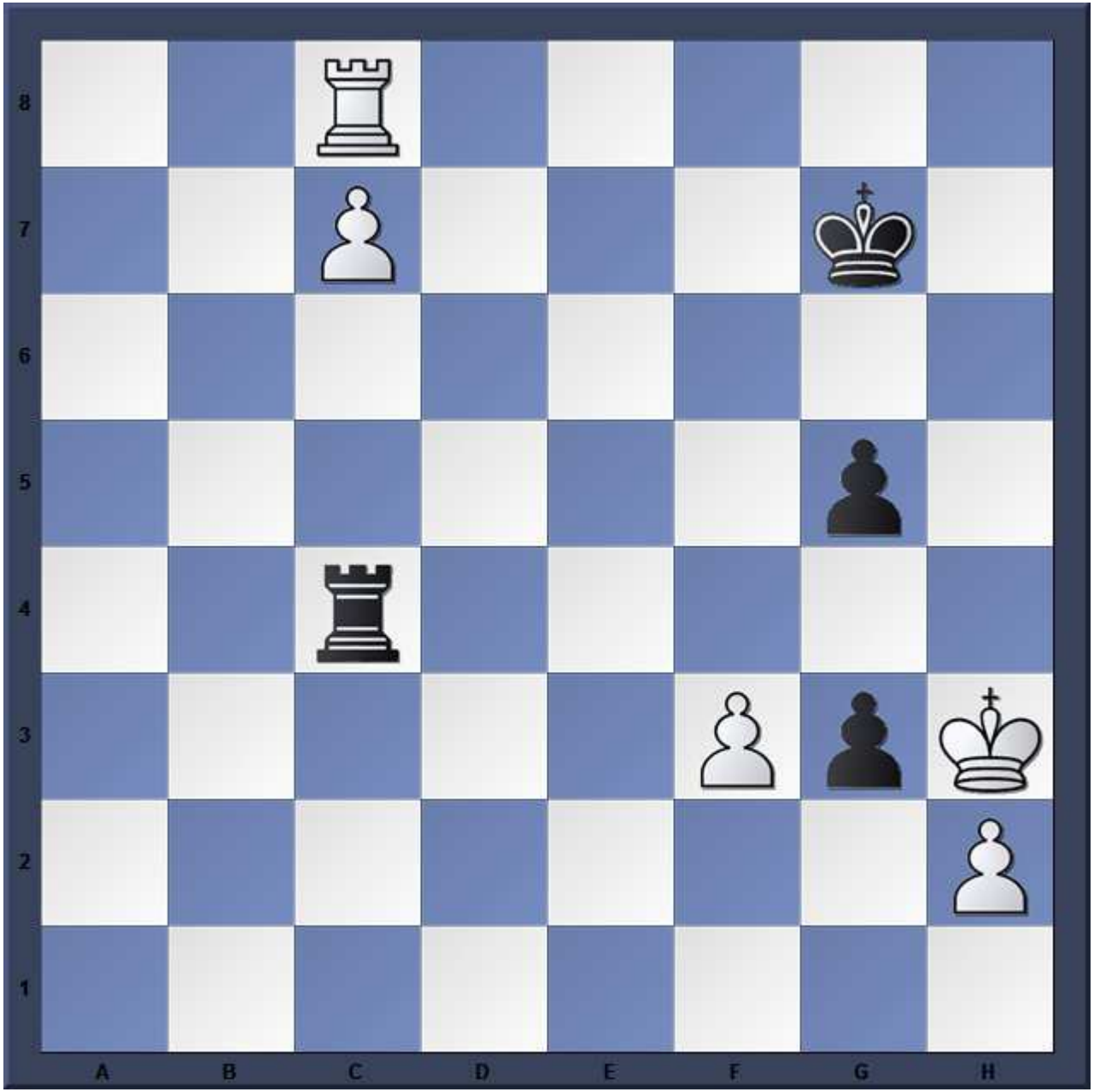

68-1

Weiß steht auf Gewinn. Wie sieht langfristig sein Gewinnplan aus?

a) Der König deckt c7, so dass der Turm wieder aktiv werden kann.

b) Weiß bildet einen zweiten Freibauern.

c) Weiß gibt den Bauern c7 auf, um den schwarzen Bauern auf g5 zu erobern.

d) Weiß wandelt den c-Bauern um.

68-2

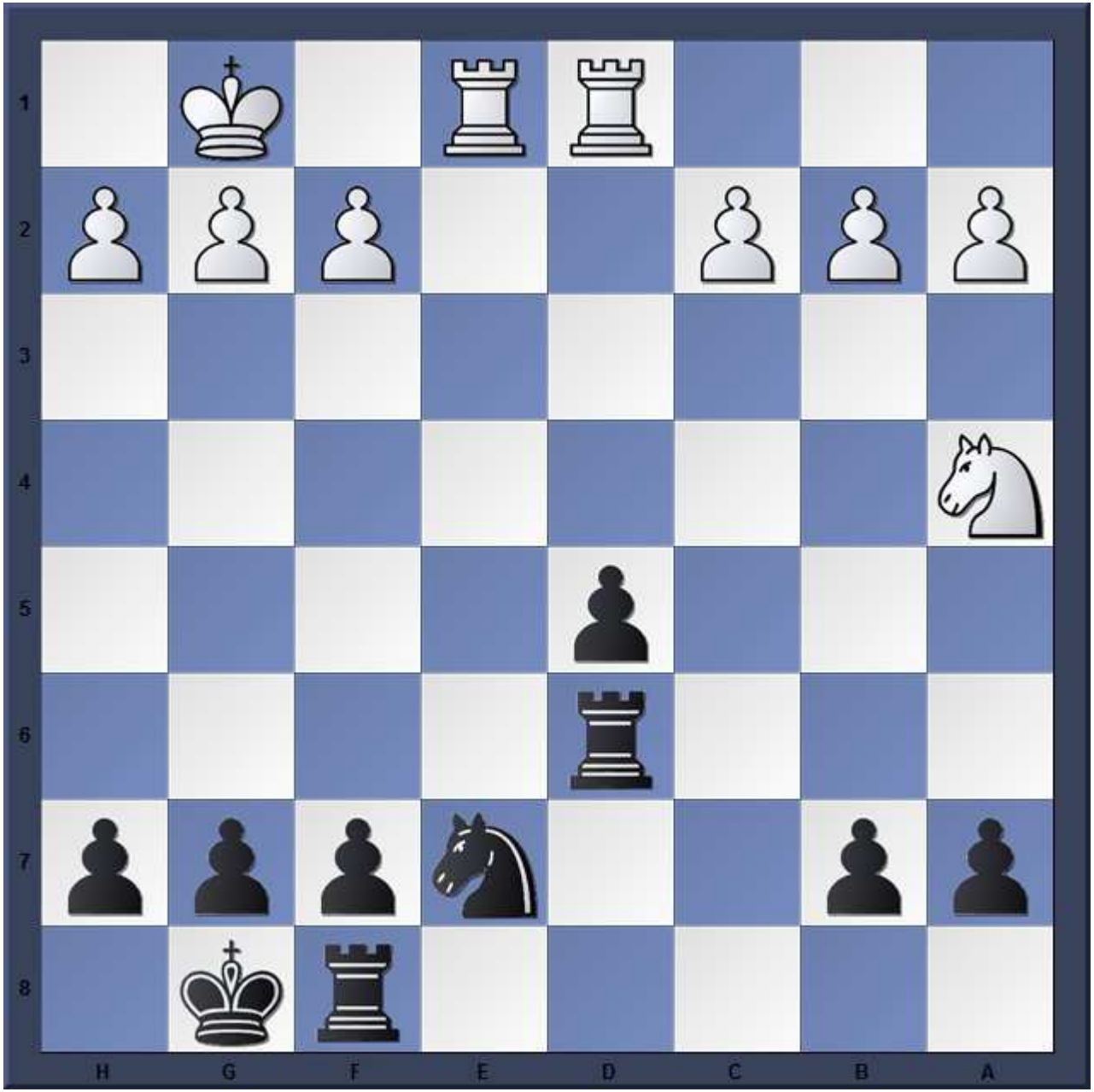

Wie sollte Weiß an dieser Stelle fortsetzen?

a) Td8

b) Kxg3

c) hxg3

69-1

Wie bewertest du die Stellung?

a) Weiß steht deutlich besser

b) Weiß hat leichten Vorteil

c) etwa ausgeglichen

d) Schwarz hat leichten Vorteil

69-2

Wie sollte Schwarz fortsetzen?

a) Te6

b) Te8

c) Sc6

d) Sg6

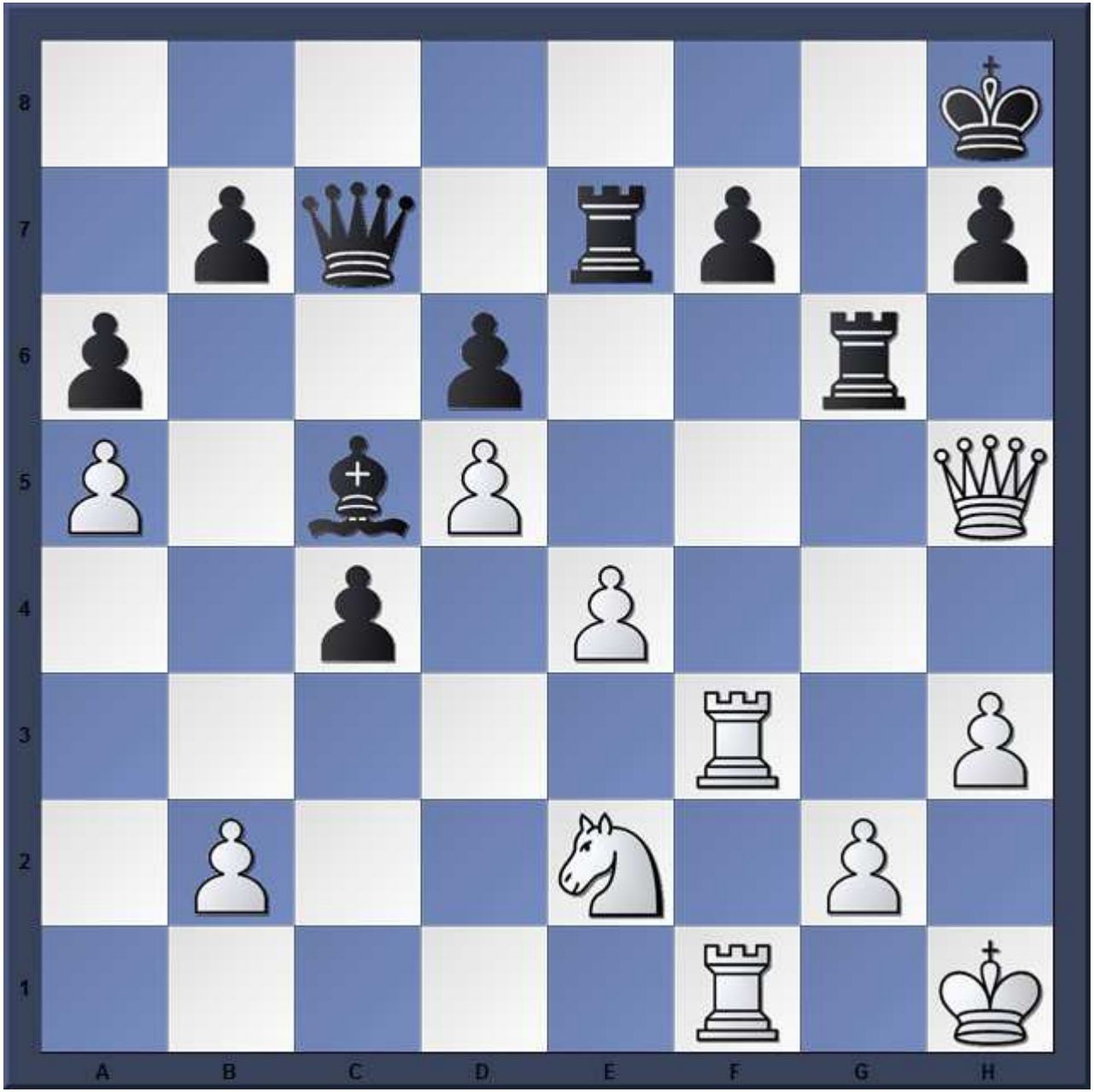

70-1

Wie bewertest du die Stellung?

a) Weiß steht auf Gewinn

b) Weiß hat leichten Vorteil

c) etwa ausgeglichen

d) Schwarz hat leichten Vorteil

70-2

Wie sollte Weiß fortsetzen?

a) Dh4

b) Sf4

c) Sg3

d) Tf4